כמה נרות דולקים בכל חנוכייה?

הקף את המספר המתאים.

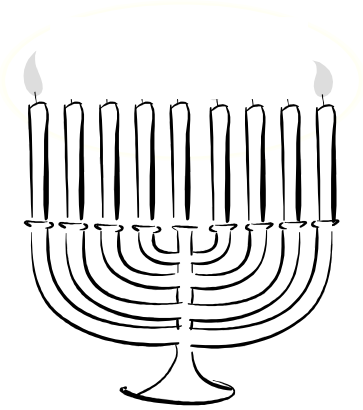	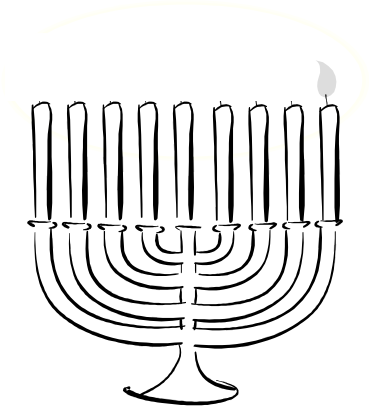
5 2 4 8	4 3 1 7
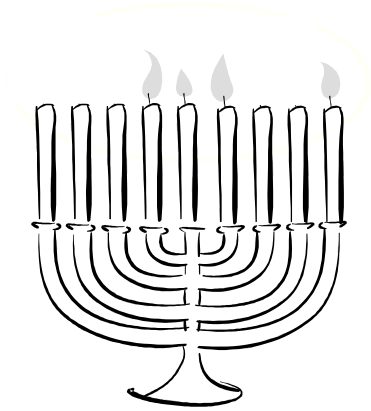	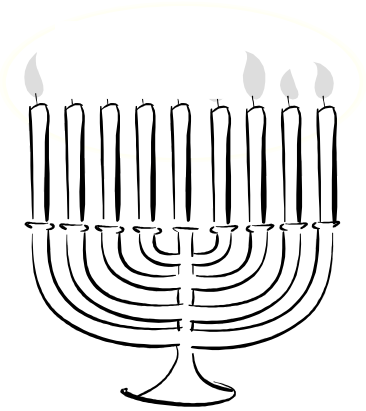
9 4 6 5	8 7 6 4

כמה נרות דולקים בכל חנוכייה?

הקף את המספר המתאים.

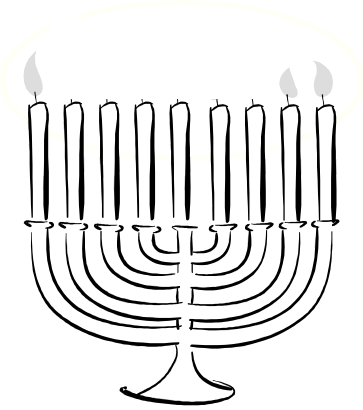	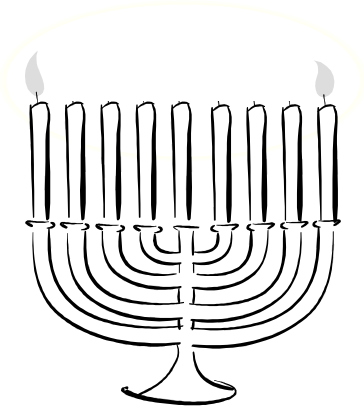
5 2 3 8	4 3 1 2
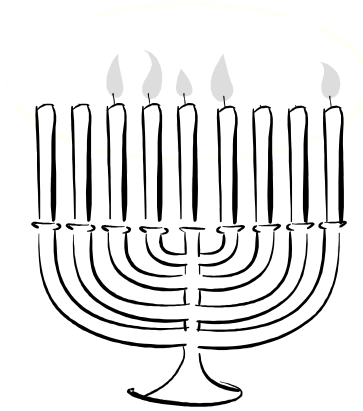	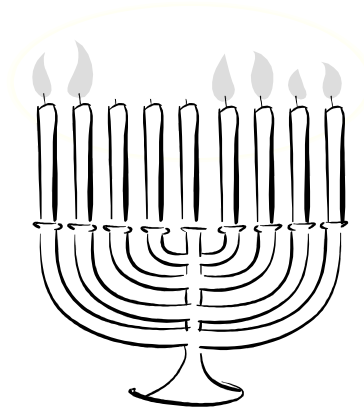
9 4 6 5	8 7 6 4

כמה נרות דולקים בכל חנוכייה?

הקף את המספר המתאים.

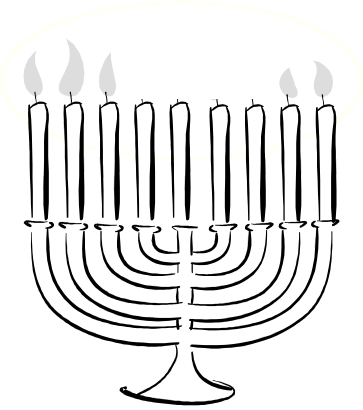	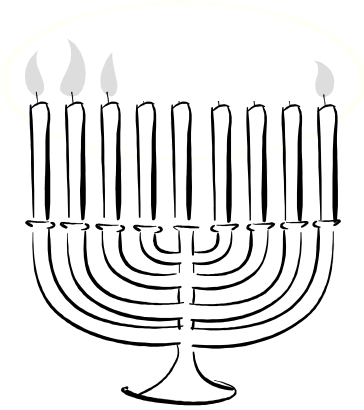
5 2 3 8	4 3 1 2
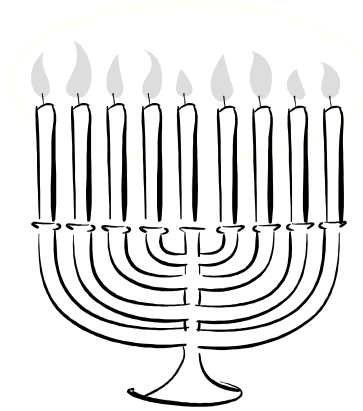	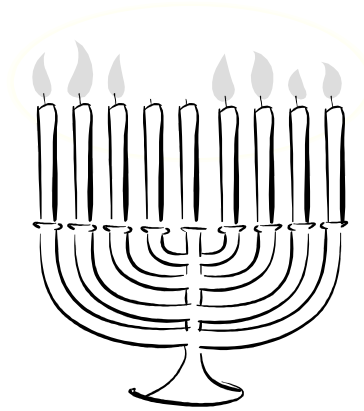
9 4 6 5	8 7 6 4

כמה נרות דולקים בכל חנוכייה?

הקף את המספר המתאים.

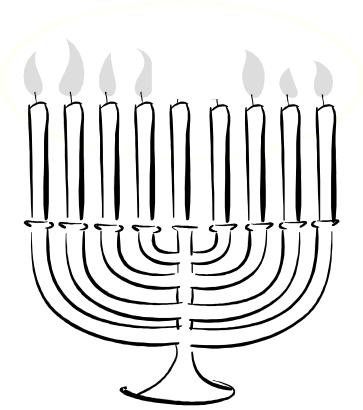	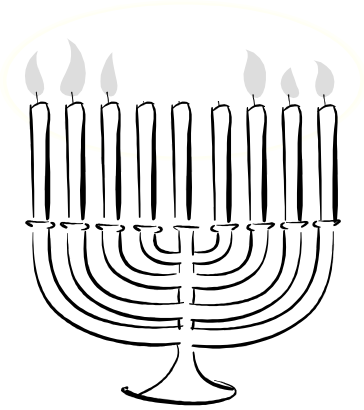
7 2 3 8	4 6 1 2
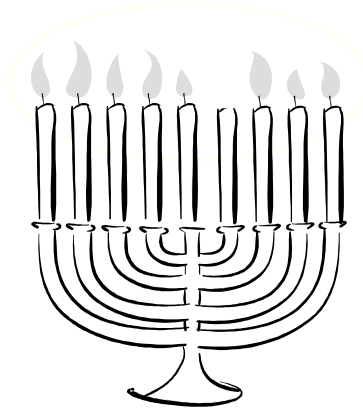	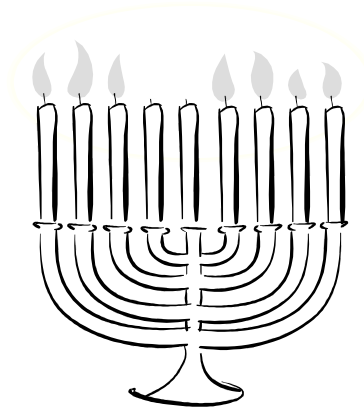
8 4 6 5	8 7 6 4